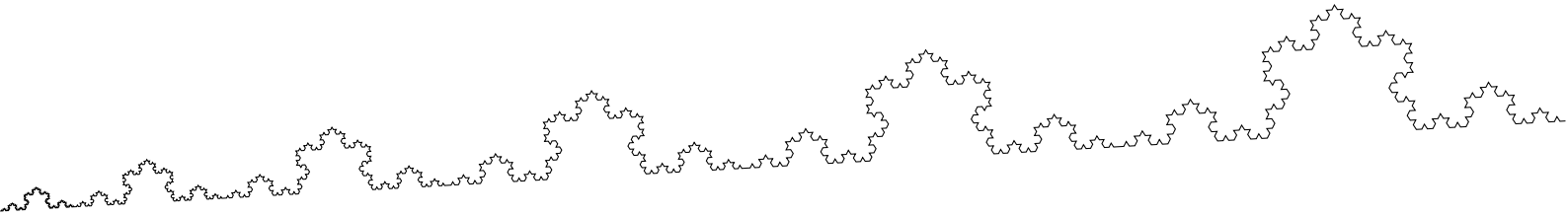

Substitutions, courbes fractales et pavages

École jeunes chercheurs en informatique mathématique

1 Codages de chemins

Avant toute chose, on va apprendre à dessiner des chemins représentés par des mots. Par exemple, étant donné le codage suivant :

$$\mathtt{a} : (1,0) \qquad \mathtt{A} : (-1,0) \qquad \mathtt{b} : (0,1) \qquad \mathtt{B} : (0,-1),$$

le mot `abaaBA` désigne le chemin 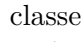 (nous nous passerons d'une définition formelle). En Sage, les mots sont représentés par la classe `Word`, le mot `abaaBA` s'écrit `Word("abaaBA")`. Le codage donné ci-dessus peut être représenté par le dictionnaire

```
{"a":(1,0), "A":(-1,0), "b":(0,1), "B":(0,-1)}.
```

Exercice 1. Écrivez une fonction `word_to_path(D,w)` qui renvoie la liste des sommets du chemin associé au mot `w` en utilisant le dictionnaire `D`. (Par exemple, avec le dictionnaire ci-dessus, la liste correspondant au mot `abaaBA` est `[(0,0),(1,0),(1,1),(2,1),(3,1),(3,0),(2,0)]`.)

Remarque. Vous pouvez travailler soit avec des couples d'entiers (comme ci-dessus), soit avec des vecteurs (en utilisant la fonction `vector`). L'avantage des vecteurs est que l'on peut les additioner entre eux, contrairement aux couples d'entiers.

Exercice 2. Dessinez quelques chemins en utilisant la fonction `line2d` de Sage.

2 Substitutions et courbes fractales

Une *substitution* est une application qui remplace chaque lettre d'un mot par un mot, comme par exemple $\mathtt{a} \mapsto \mathtt{ab}, \mathtt{b} \mapsto \mathtt{bA}, \mathtt{A} \mapsto \mathtt{AB}, \mathtt{B} \mapsto \mathtt{Ba}$. On peut naturellement itérer une substitution :

$$\mathtt{a} \mapsto \mathtt{ab} \mapsto \mathtt{abbA} \mapsto \mathtt{abbAbAAB} \mapsto \mathtt{abbAbAABbAABABBa} \mapsto \cdots$$

En Sage, les substitutions sont représentées par la classe `WordMorphism`. La substitution ci-dessus s'écrit `WordMorphism("a->ab,b->bA,A->AB,B->Ba")` et s'utilise ainsi :

```
sage: s = WordMorphism("a->ab,b->bA,A->AB,B->Ba")
sage: w = Word("a")
sage: s(w)
  word: ab
sage: s(w,5)
  word: abbAbAABbAABABBabAABABBaABBaBaab
```

Exercice 3. En utilisant les fonctions `word_to_path` et `line2d`, dessinez et contemplez les courbes associées aux mots que l'on obtient en itérant la substitution `s`. Faites de même sur d'autres exemples en modifiant substitution `s`.

Exercice 4.

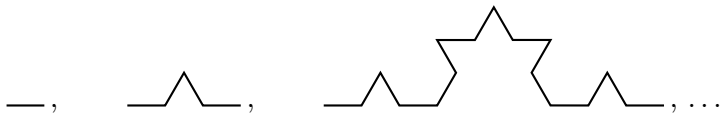

Le *flocon de Koch* est une courbe fractale obenue en itérant la transformation :

a) Dessinez le flocon de Koch en utilisant une substitution bien choisie et le dictionnaire

`a`	:	$(1,0)$	`b`	:	$(\frac{1}{2},\frac{\sqrt{3}}{2}) = e^{\frac{i\pi}{3}}$	`c`	:	$(-\frac{1}{2},\frac{\sqrt{3}}{2}) = e^{\frac{2i\pi}{3}}$
`A`	:	$(-1,0)$	`B`	:	$(-\frac{1}{2},-\frac{\sqrt{3}}{2})$	`C`	:	$(\frac{1}{2},-\frac{\sqrt{3}}{2})$.

b) Pouvez-vous reconnaître la figure obtenue en utilisant ce dictionnaire et la substitution `WordMorphism("a->baC,b->abc,c->Acb,A->cAB,B->CBA,C->BCa")` ?

3 Le pavage de Penrose

Nous cherchons maintenant à faire le même genre de construction en dimension 2. Cette partie s'inspire beaucoup de `http://preshing.com/20110831/penrose-tiling-explained`.

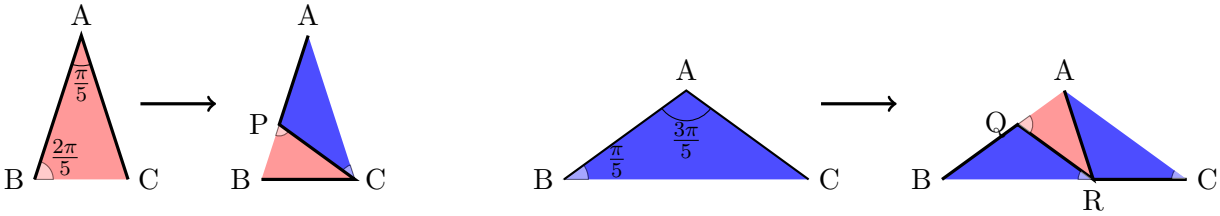

Donnons-nous deux règles de substitution/subdivision sur deux triangles isocèles dont un sommet est distingué (avec les ratios $BA/PA = \varphi = \frac{1+\sqrt{5}}{2}$ dans le premier triangle et $BA/BQ = \varphi$ dans le second). Faites attention aux orientations des triangles !

Le pavage de Penrose est obtenu en itérant cette substitution à partir du triangle rouge.

Exercice 5. Nous décidons de représenter un triangle coloré comme un quadruplet $(couleur, A, B, C)$ où *couleur* est un élément de $\{'rouge', 'bleu'\}$ et ou A, B, C sont des points du plan correspondant aux sommets (ordonnés) du triangle. Un pavage sera une liste de triangles colorés.
a) Définissez les triangles de base rouge et bleu.
b) Écrivez une fonction `subdivide(triangle)` qui subdivise un triangle coloré selon les règles décrites ci-dessus.
c) Écrivez une fonction `plot_triangle(triangle)` qui dessine un triangle coloré dans le plan.
d) Écrivez une fonction `iteration(pavage,n)` qui, étant donné un pavage et un entier, dessine le pavage obtenu en itérant la subdivision n fois à partir du pavage.

4 Aller plus loin

- Pour jouer avec d'autres exemples de courbes fractales : `http://en.wikipedia.org/wiki/List_of_fractals_by_Hausdorff_dimension`
- Tout cela est fortement lié aux L-systèmes, que vous pouvez vous amuser à programmer : `http://en.wikipedia.org/wiki/L-system`
- Sage contient la classe `WordPaths` (avec laquelle vous pouvez jouer), qui est une implémentation d'une partie des choses faites dans ce TP.
- De nombreux pavages du plan définis par substitutions (à la manière de Penrose) sont recensés sur `http://tilings.math.uni-bielefeld.de/`